Cuadernillo para repasar las figuras geométricas

docentesaldia.com

DOCENTES AL DÍA

¿Qué son?

Las figuras geométricas son superficies planas delimitadas por líneas rectas o curvas.

docentesaldia.com

DOCENTES AL DÍA

Cuadrado

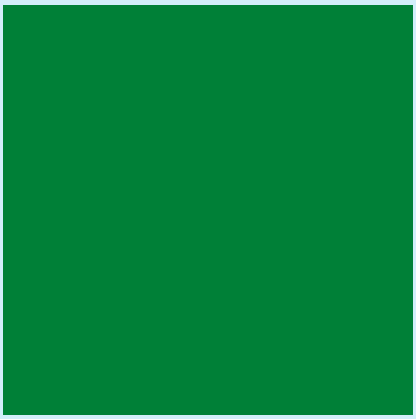

Es un polígono de cuatro lados iguales y sus ángulos son rectos (90°).

docentesaldia.com

Pentágono

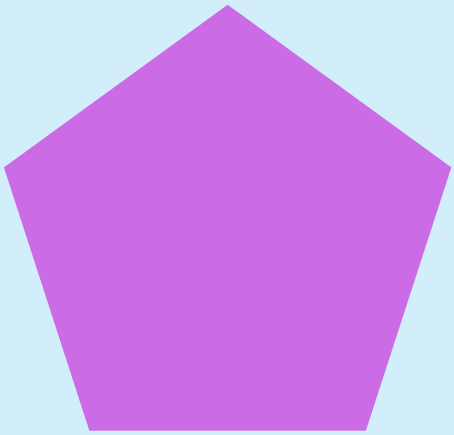

Es un polígono de cinco lados iguales y cinco ángulos.

Hexágono

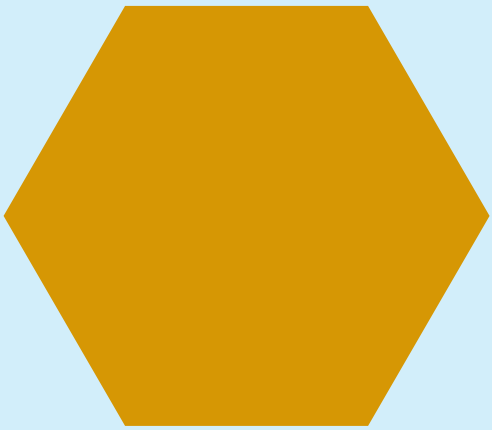

Es un polígono de seis lados y seis ángulos.

docentesaldia.com

DOCENTES AL DÍA

Rectángulo

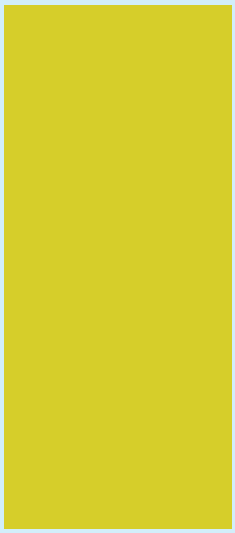

Es un polígono de cuatro lados. Sus ángulos son rectos (90˚). Los lados opuestos tienen la misma longitud.

Triángulo

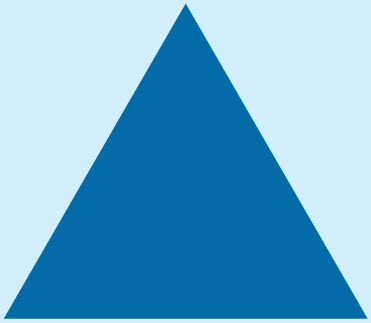

docentesaldia.com

Es un polígono de tres lados y tres ángulos

Círculo

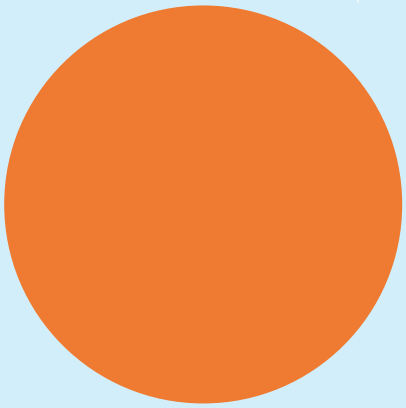

Es una superficie plana limitada por una línea curva cerrada (circunferencia).

Rombo

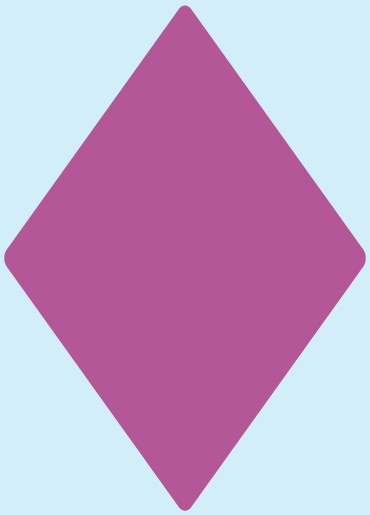

Es un polígono, cuadrilátero y paralelogramo. Tiene todos los lados iguales y un par de ángulos son mayores que los otros dos.

Colorea del color que más te guste todos los cuadrados.

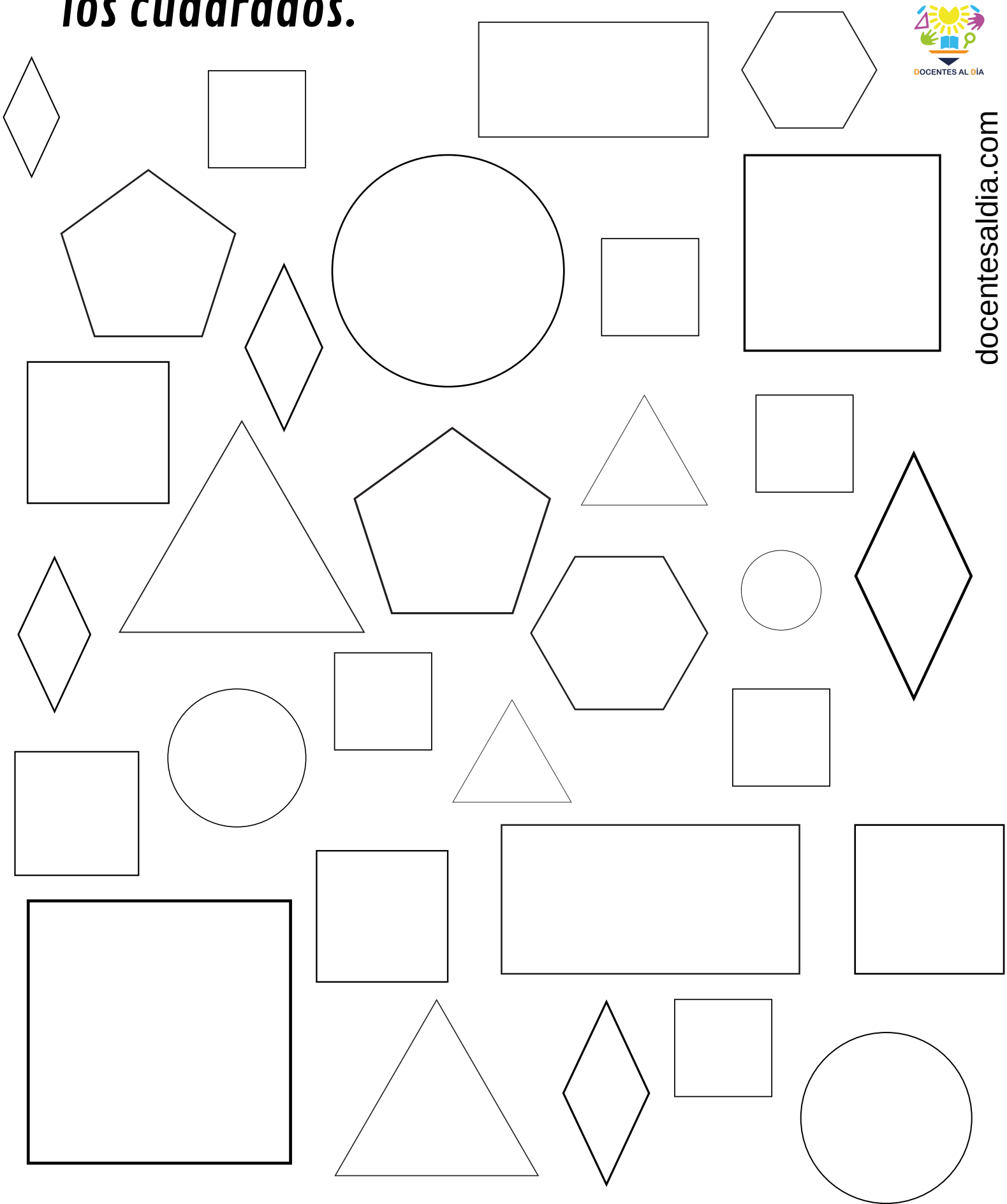

DOCENTES AL DÍA
docentesaldia.com

Colorea del color que más te guste todos los triángulos.

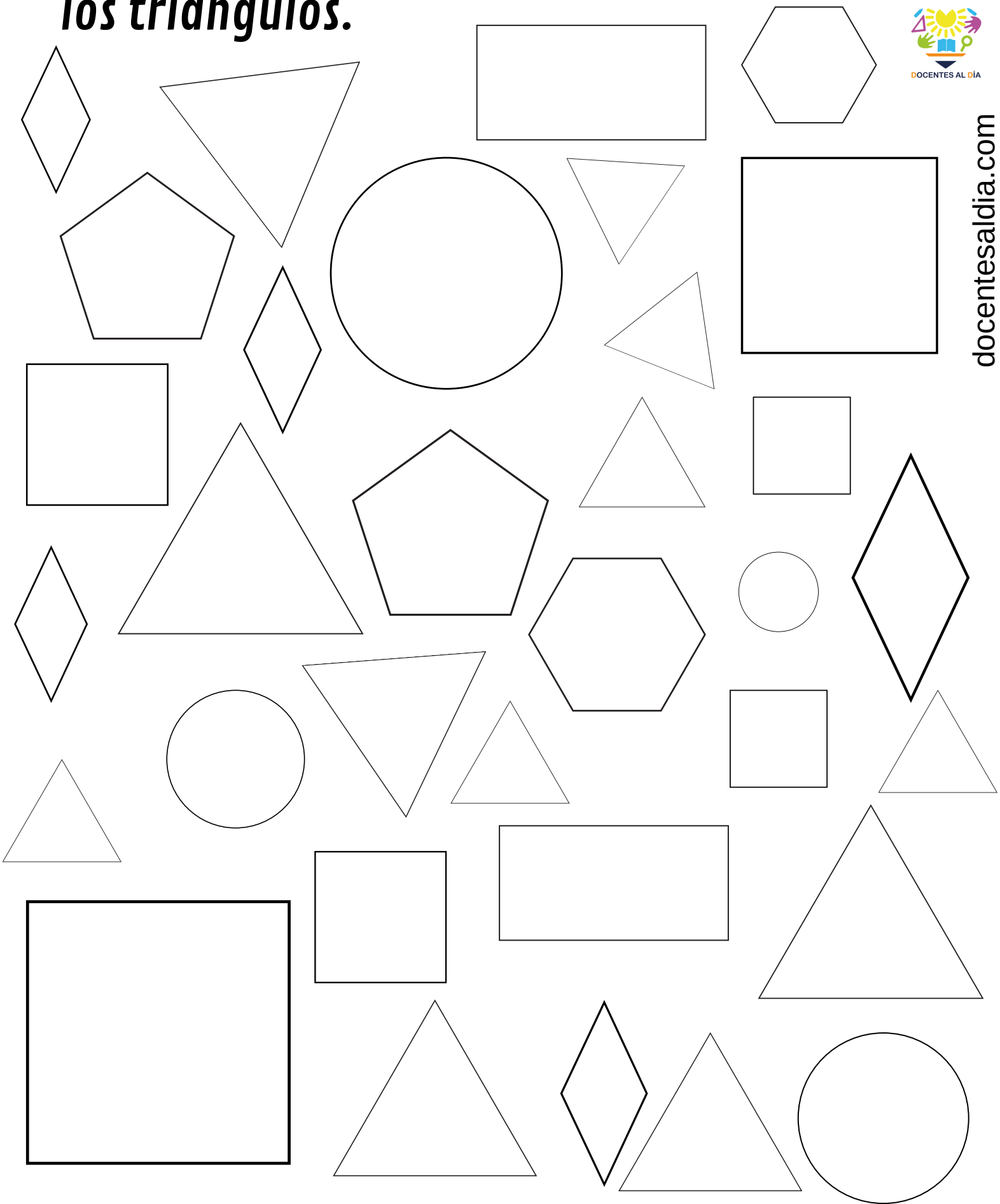

DOCENTES AL DÍA
docentesaldia.com

Colorea del color que más te guste todos los círculos.

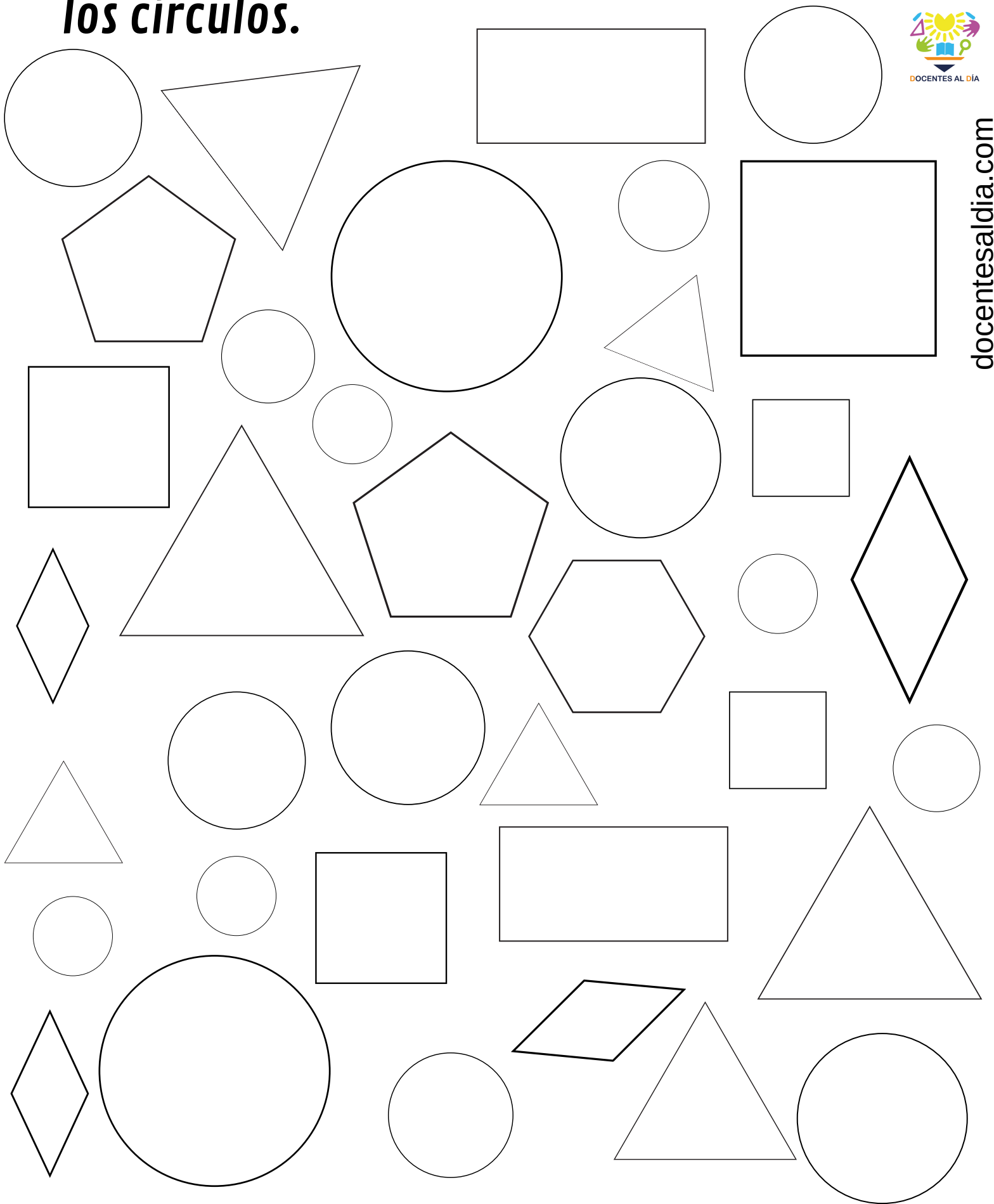

DOCENTES AL DÍA
docentesaldia.com

Colorea del color que más te guste todos los rombos.

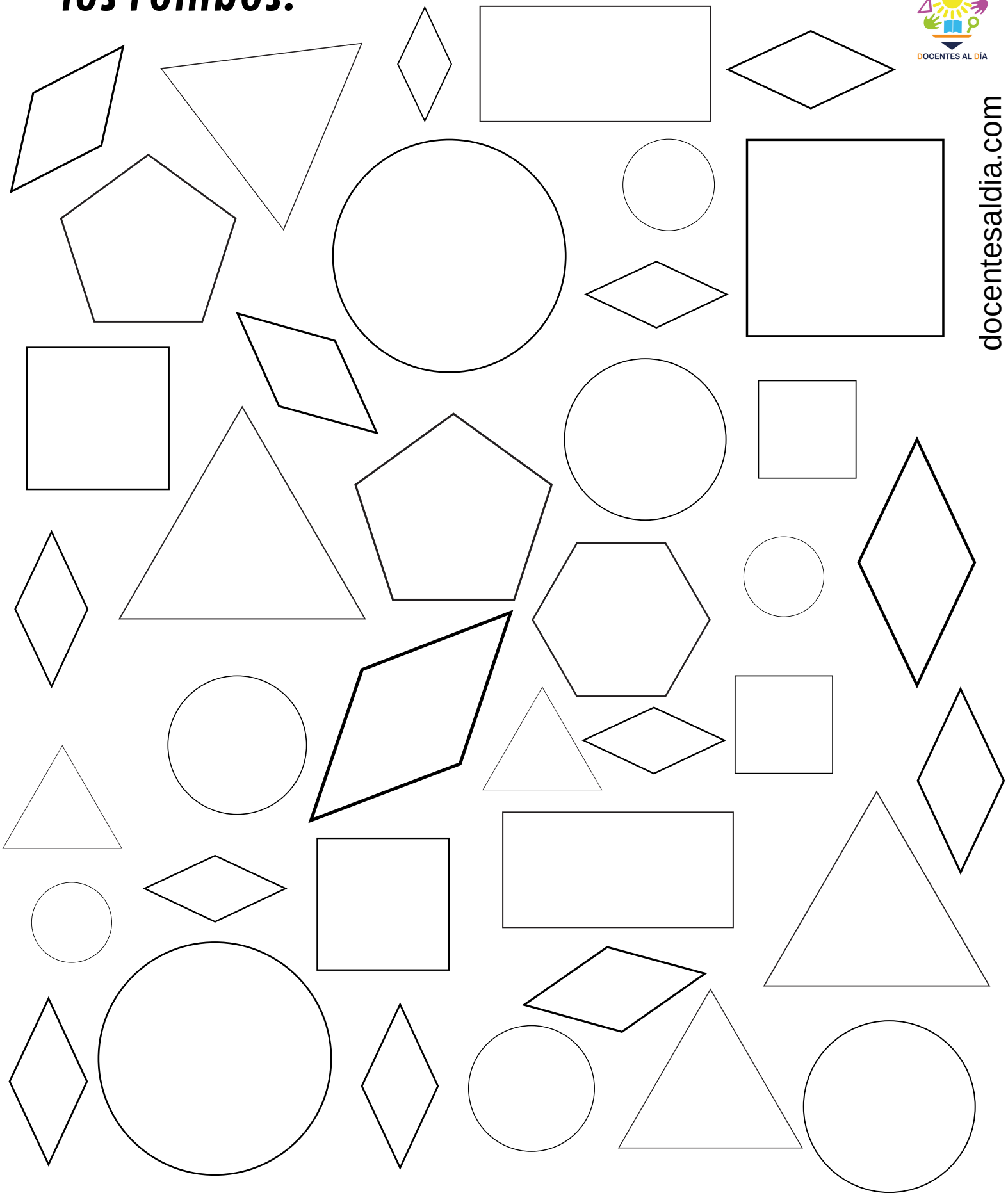

DOCENTES AL DÍA
docentesaldia.com

Colorea del color que más te guste todos los rectángulos.

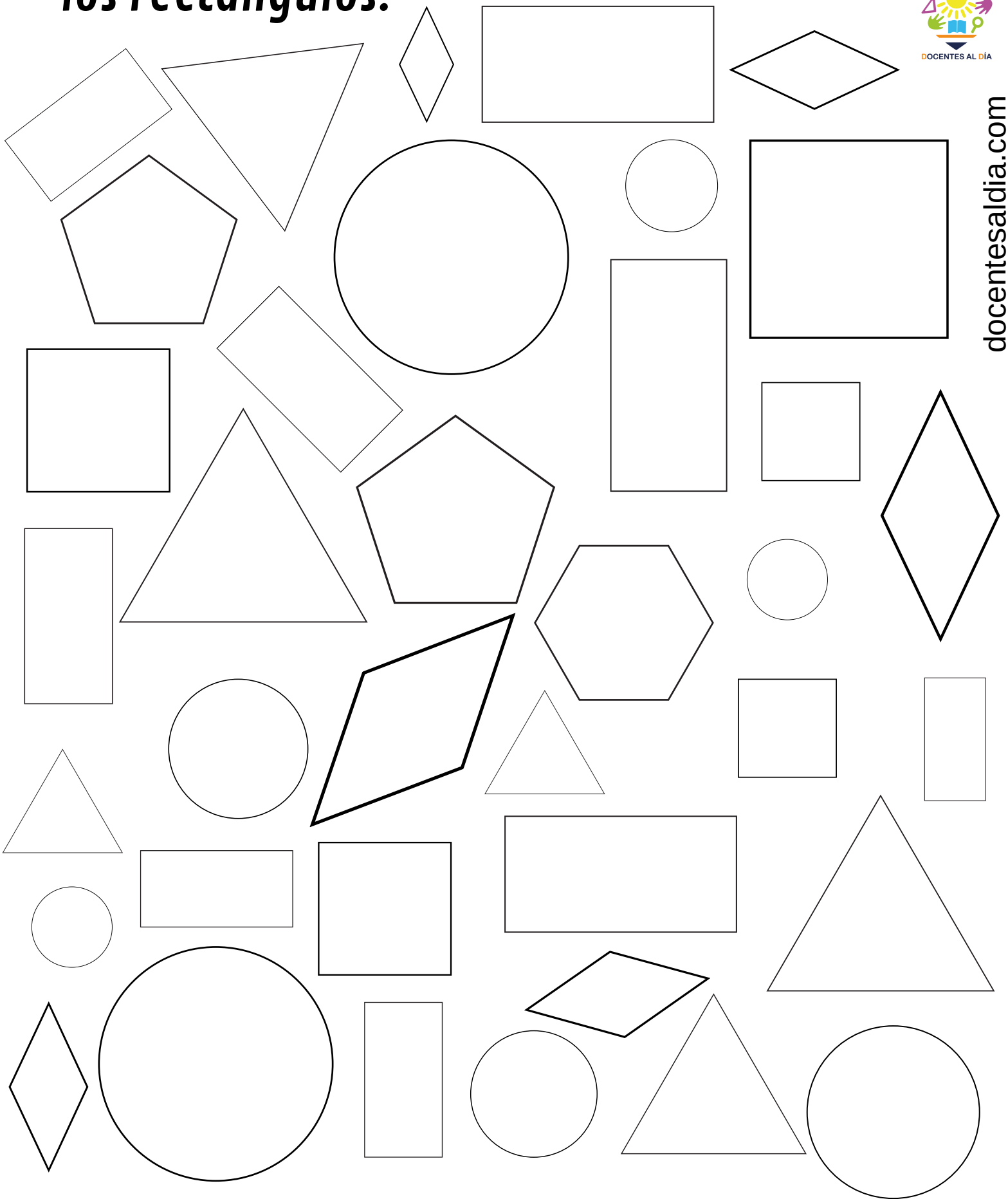

DOCENTES AL DÍA
docentesaldia.com

Colorea del color que más te guste todos los hexágonos.

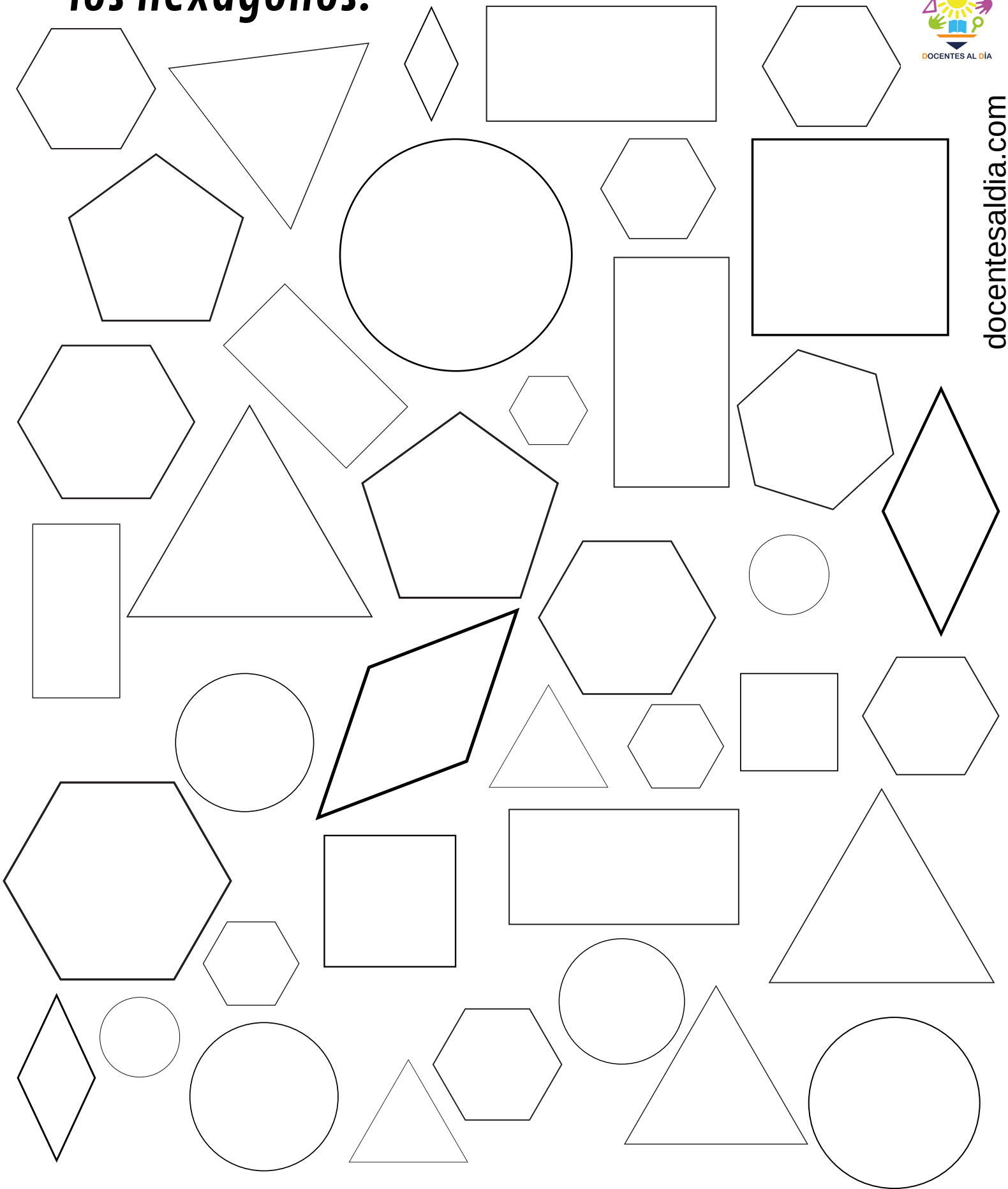

DOCENTES AL DÍA
docentesaldia.com

Colorea del color que más te guste todos los pentágonos.

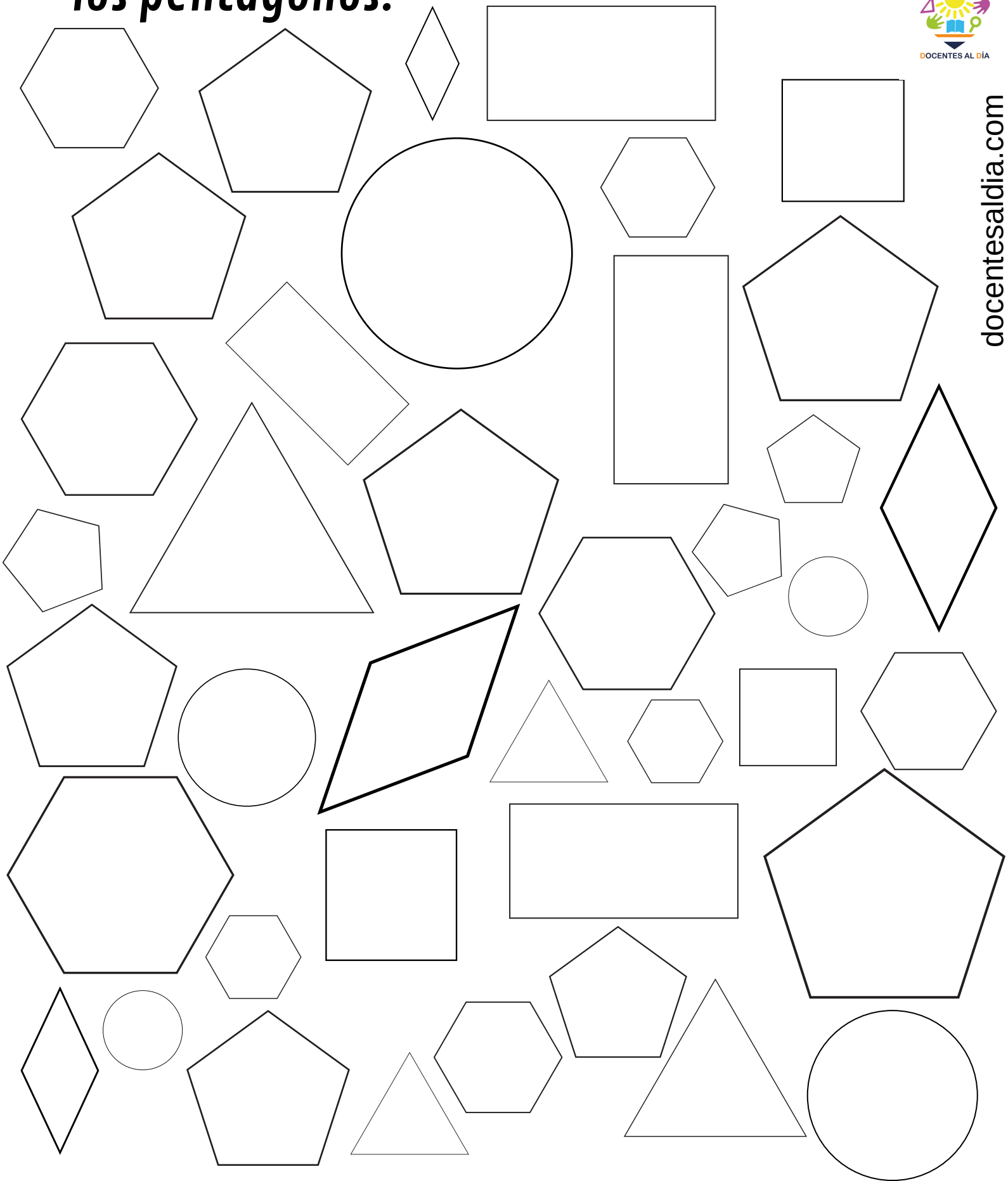

DOCENTES AL DÍA
docentesaldia.com

Une con una línea la figura con su nombre.

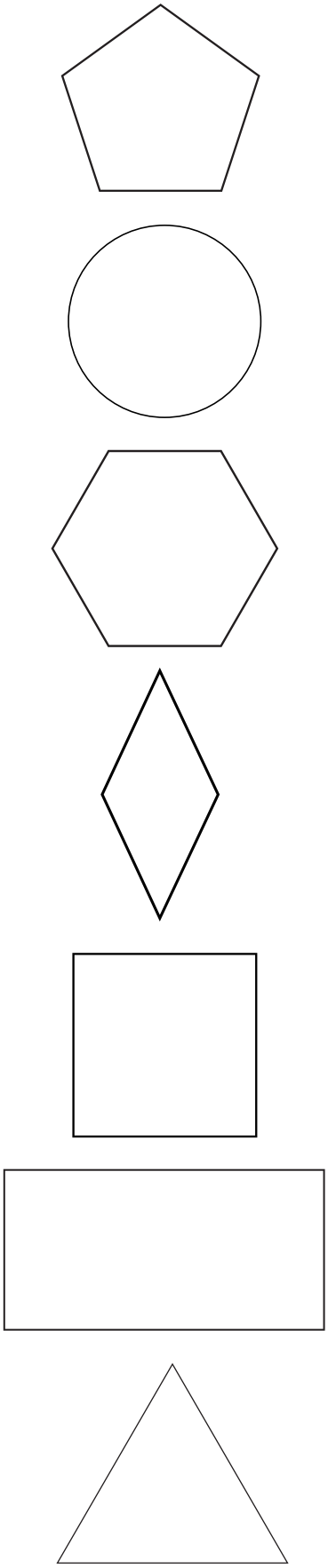

Rectángulo

Rombo

Pentágono

Cuadrado

Círculo

Triángulo

Hexágono

DOCENTES AL DÍA
docentesaldia.com

Resuelve la sopa de letras encontrando los nombres de las figuras geométricas

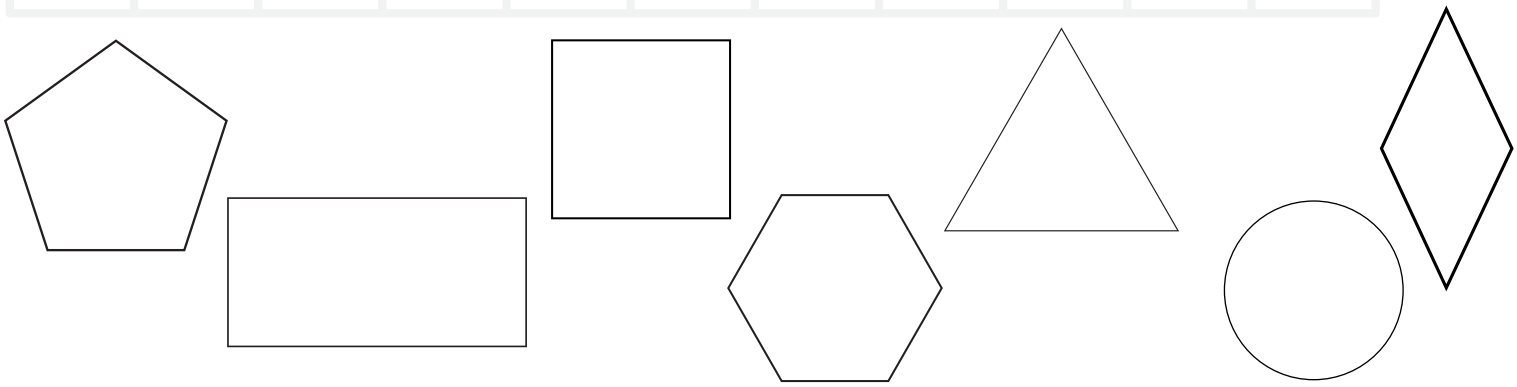

DOCENTES AL DÍA

docentesaldia.com

r	e	c	t	a	n	g	u	l	o	o
e	n	u	e	g	p	i	m	c	l	n
p	h	a	b	x	o	d	e	u	r	o
e	r	d	r	a	l	q	c	a	p	n
n	t	r	i	n	c	r	u	x	i	o
t	o	a	h	e	i	b	e	o	q	g
a	n	d	r	c	a	i	l	g	e	a
g	r	o	m	b	o	g	n	m	u	x
o	e	l	n	a	p	c	a	r	q	e
n	x	a	g	e	b	e	h	i	m	h
o	o	l	u	g	n	a	i	r	t	o

Completa la siguiente tabla.

Nombre de figura geométrica	Número de lados	Dibujo de figura geométrica
		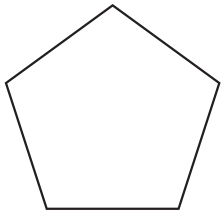
rectángulo		
		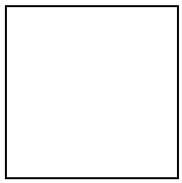
hexágono		
		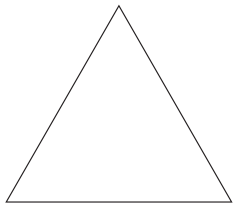
círculo		
		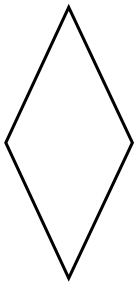

docentesaldia.com

Colorea las figuras geométricas según el color que se indica.

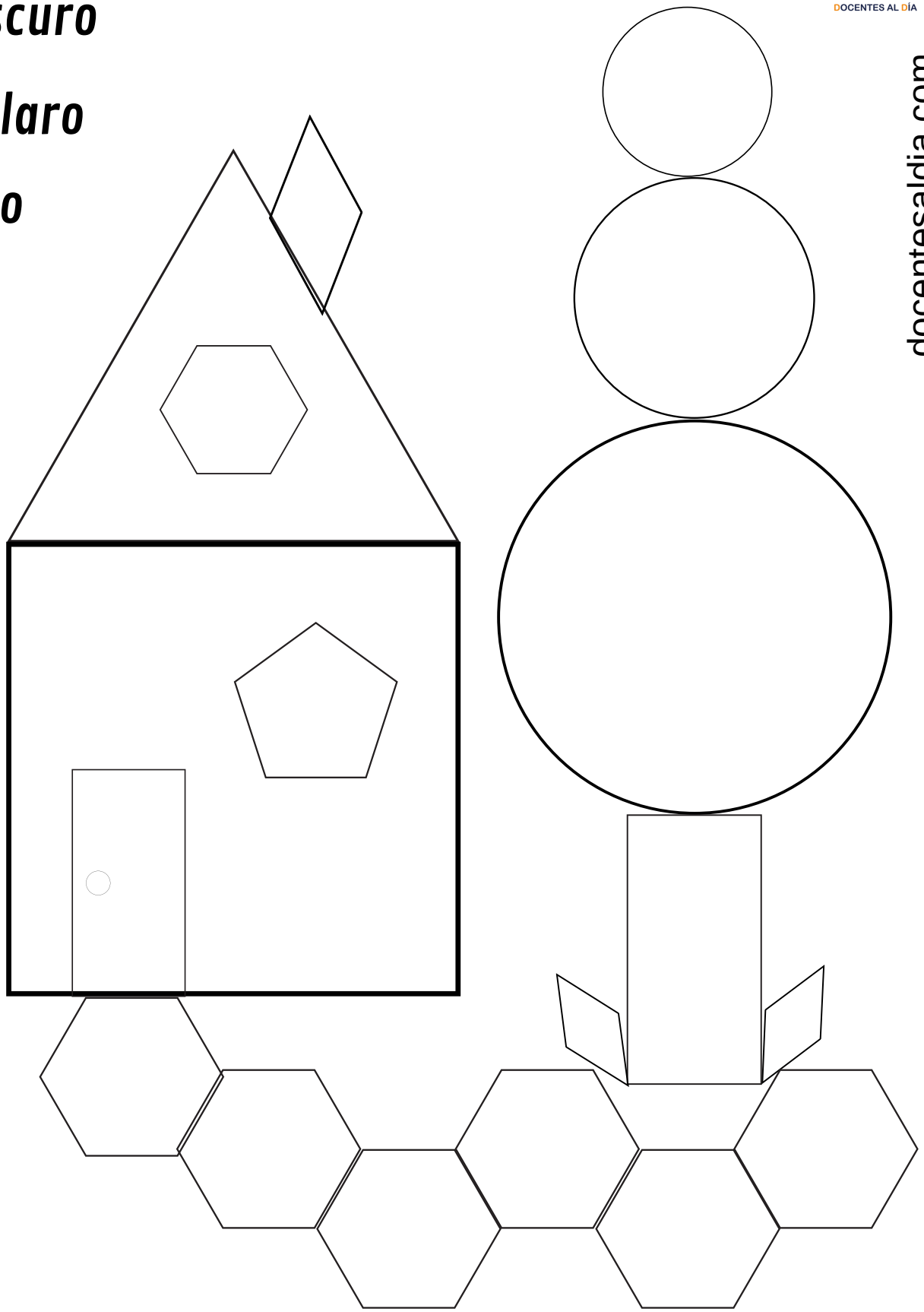

DOCENTES AL DÍA
docentesaldia.com

- verde oscuro
- verde claro
- amarillo
- café
- rosa
- gris
- rojo

Colorea las figuras geométricas según el color que se indica.

docentesaldia.com

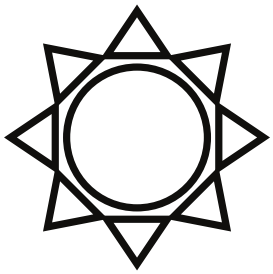

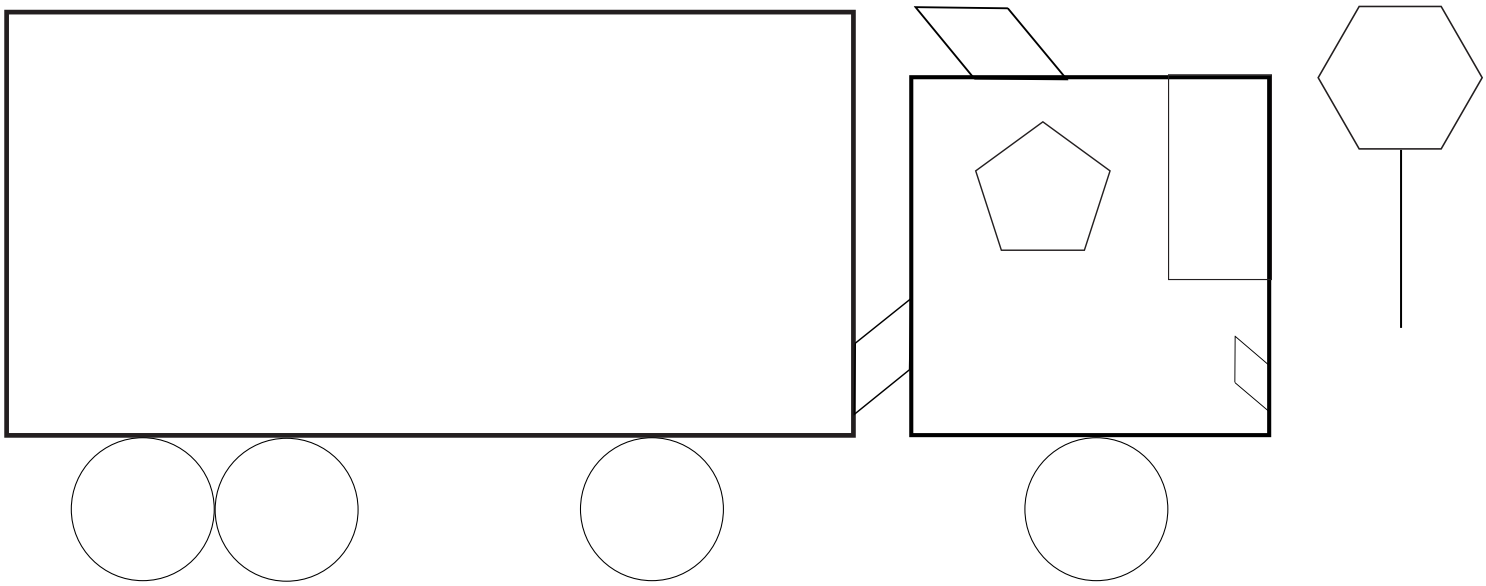

amarillo

gris

naranja

morado

verde

azul

rojo

Cuenta las figuras geométricas y completa la tabla.

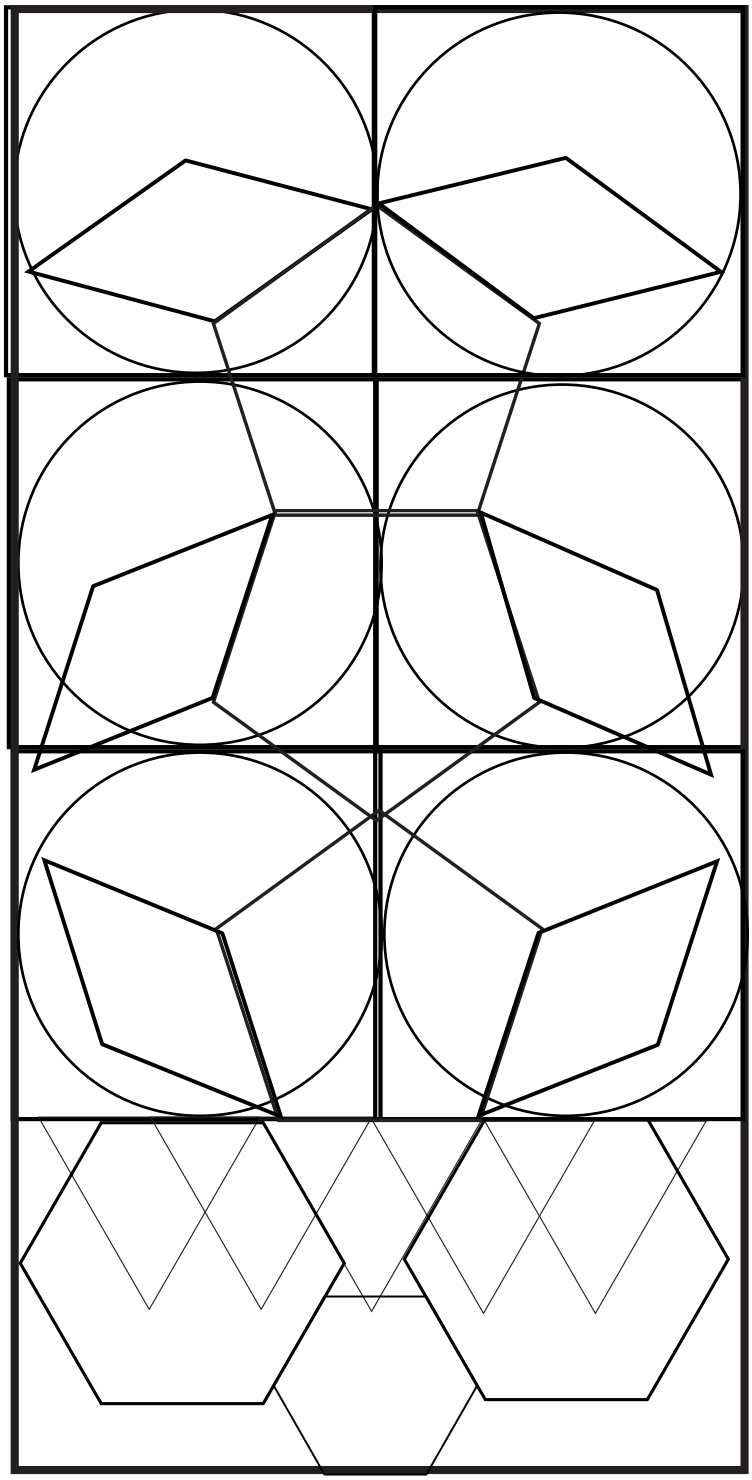

docentesaldia.com

figura geométrica	cantidad
cuadrado	
triángulo	
rectángulo	
hexágono	
circulo	
rombo	
pentágono	

DOCENTES AL DÍA